Policz małe kocięta i narysuj na kartoniku tyle kółek ile jest kociąt. Następnie przelicz duże koty i również narysuj tyle kółek, ile jest dużych kotów. Podpisz rysunki właściwymi cyframi. *Ile kotów jest na tablicy?*

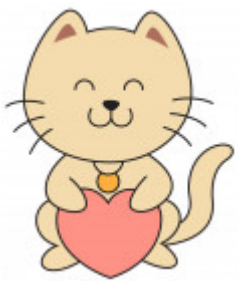

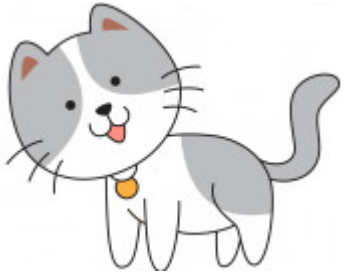

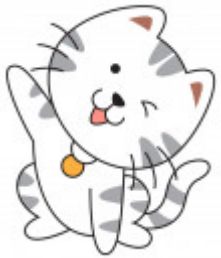

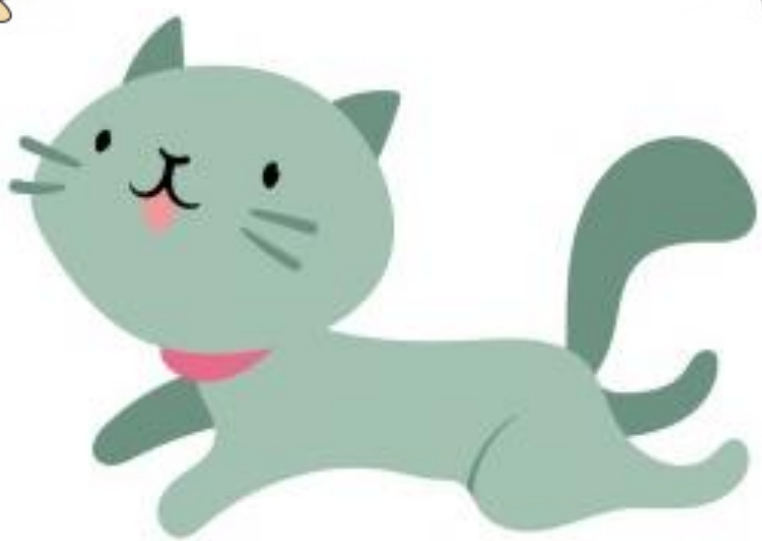

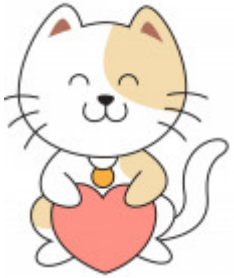

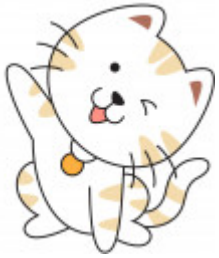

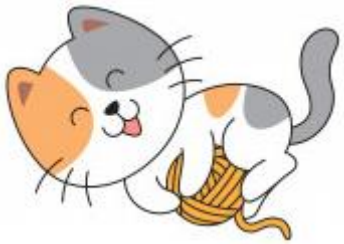

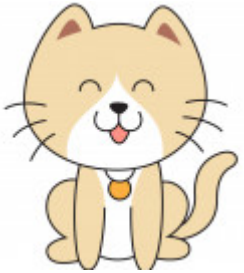

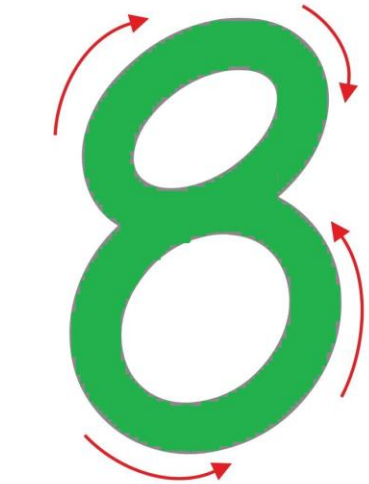

8

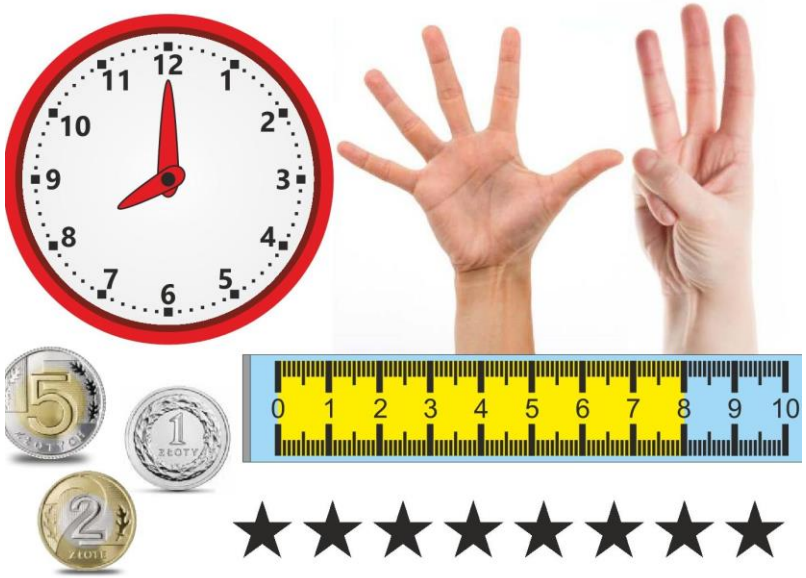

8

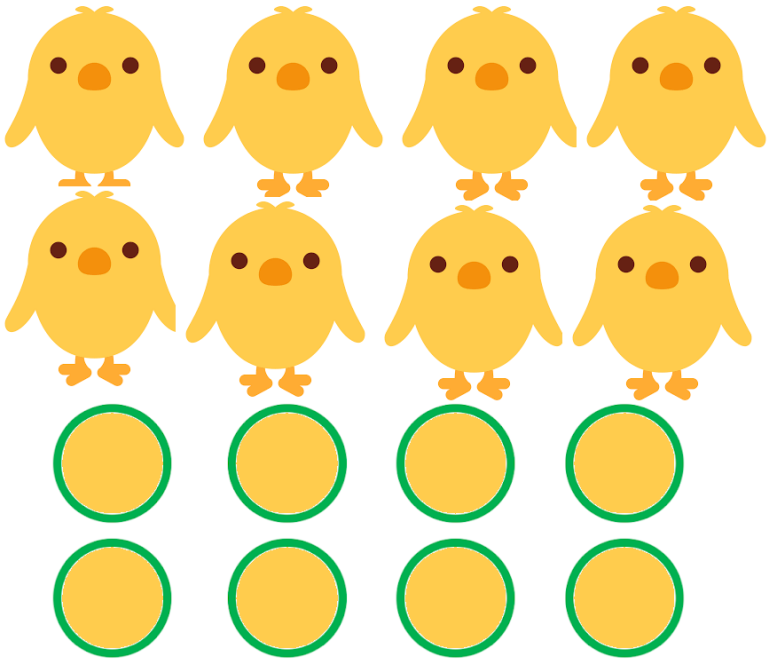

Ile kotów widzisz na ilustracji? Ile zwierząt trzeba zabrać by było ich 8

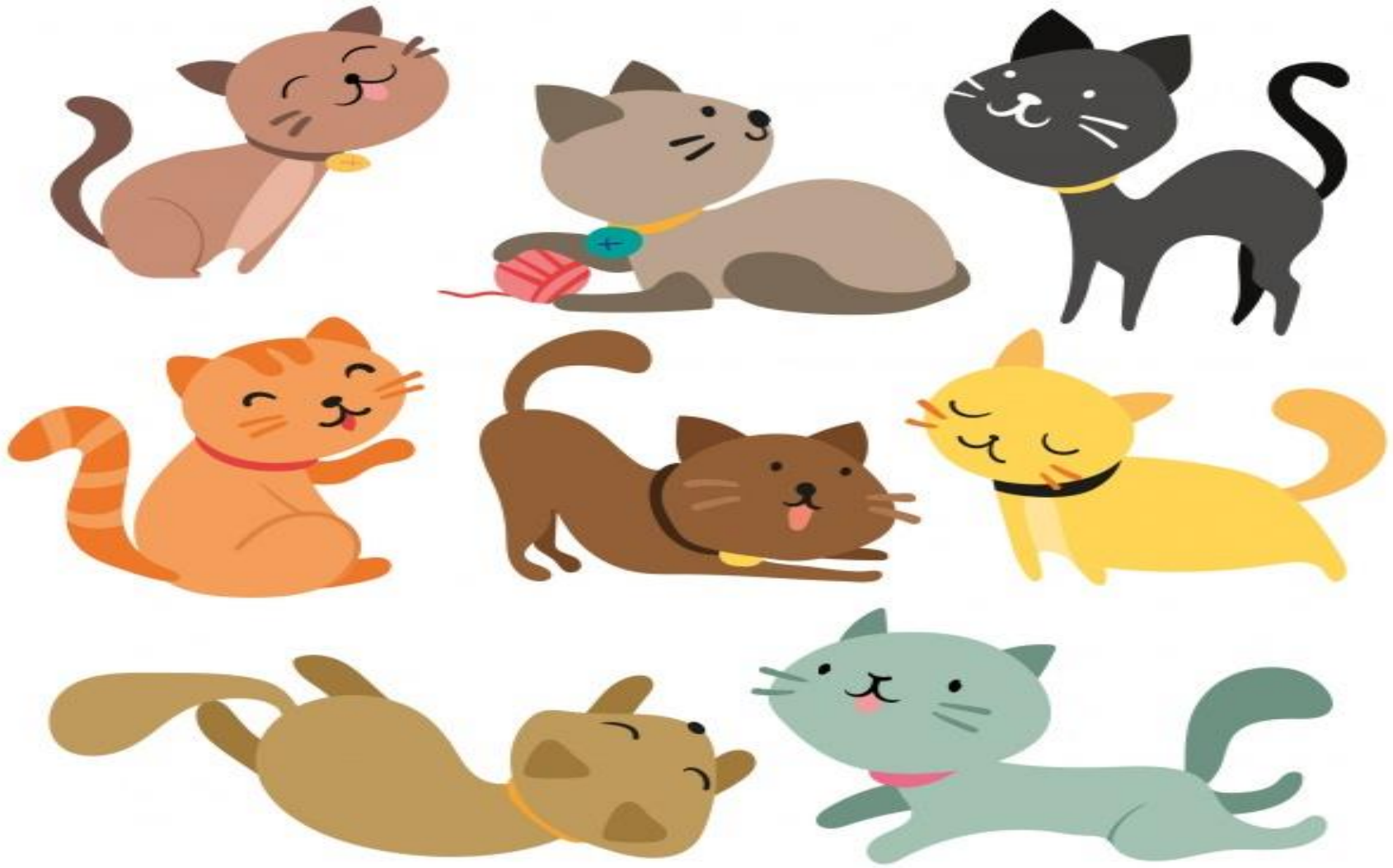